取り組んだ日　　月　　日

2年 10 解説	はこの形	＿＿年　＿＿組 名前

面･･･はこの形でたいらなところ。

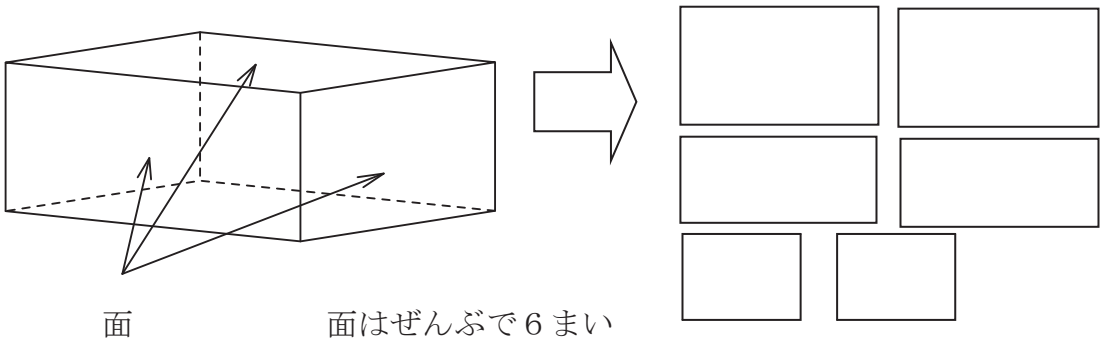

はこの面をうつしとる

面　　面はぜんぶで６まい

同じかたちが２まいずつある。

へん…組み立てた はこで 面と面のさかいになっているところ。

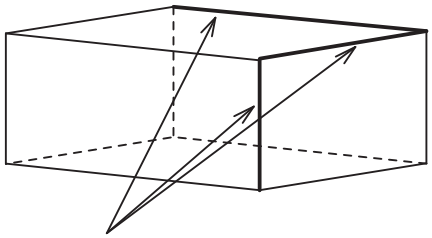

へん

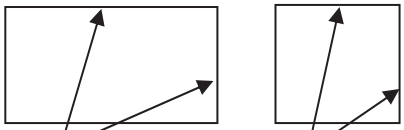

へん　　へん

長方形や正方形のときも **へん** という。

ちょう点…３本のへんがあつまった ところ。

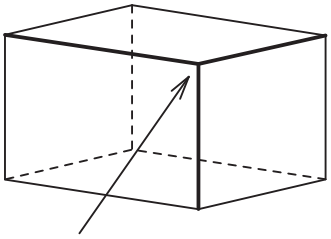

ちょう点

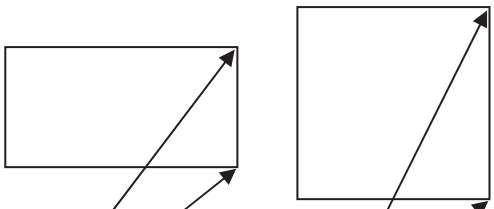

ちょう点　　ちょう点

長方形や正方形のときも **ちょう点** という。

取り組んだ日　　月　　日

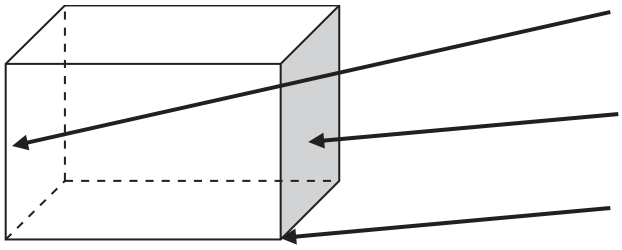

2年 10 (1)	はこの形	＿＿年 ＿＿組 名前

つぎのはこの矢じるしのぶ分の名前をかきましょう。

（　　）

（　　）

（　　）

組み立てるとはこになるものをえらびましょう。

（あ）

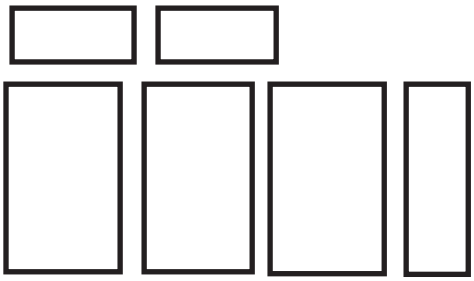

（い）

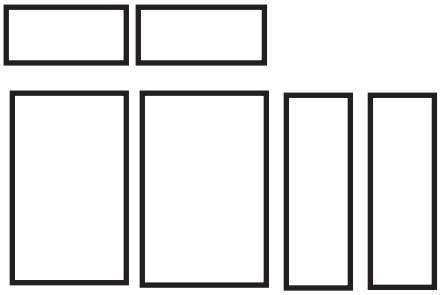

（う）

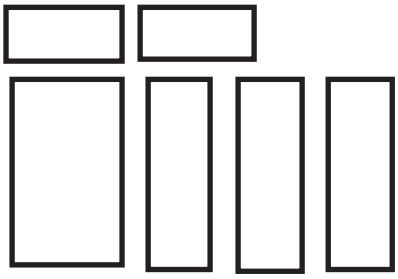

（え）

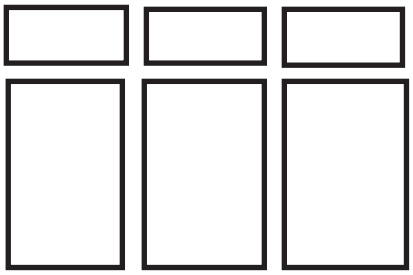

取り組んだ日　　月　　日

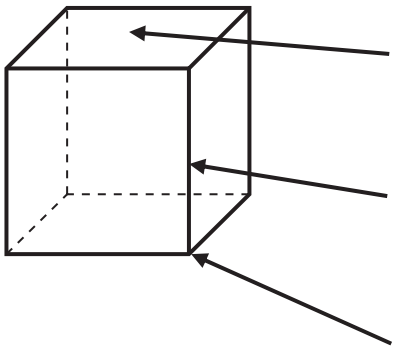

2年 10 (2)	はこの形	＿＿年 ＿＿組 名前

つぎのはこはさいころの形をしています。
（　　）に当てはまる言葉や数を書きましょう。

（　　）といい、
同じかたちのものは（　　）まいある。

（　　）といい、
同じ長さのものは（　　）本ある。

（　　）といい、（　　）こある。

組み立ててはこになるものをすべてえらびましょう。

（あ）

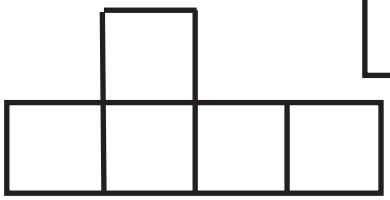

（い）

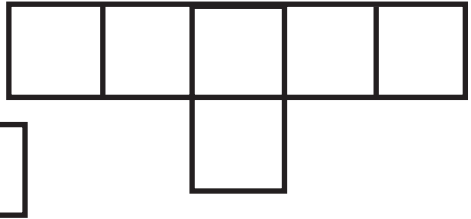

（う）

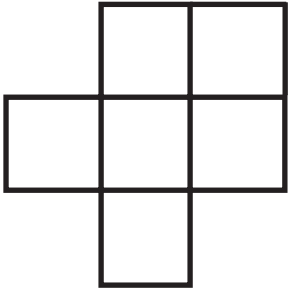

（え）

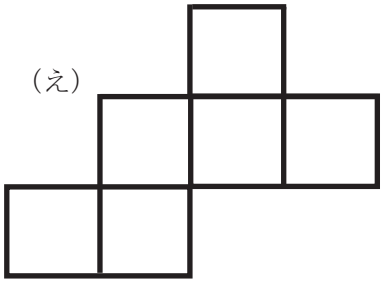

（お）

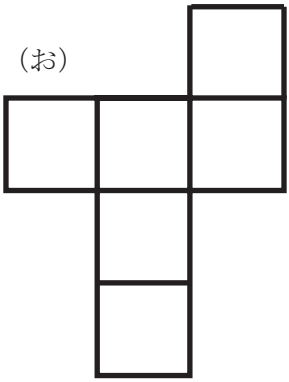

（か）

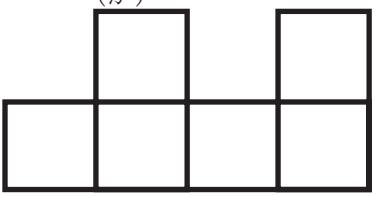

取り組んだ日　　月　　日

2年 10 (3)	はこの形	＿＿年 ＿＿組 名前

たりないめんをたして、はこをかんせいさせましょう。

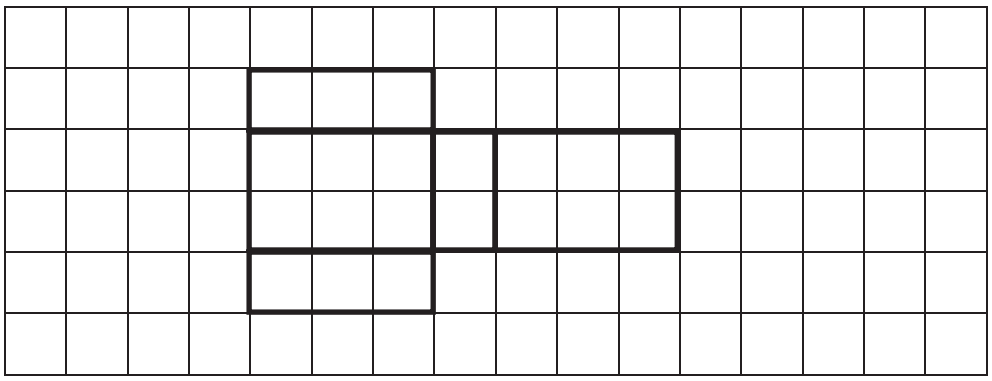

はこをかんせいさせるには、どのめんがいくつひつようですか。

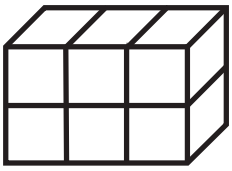

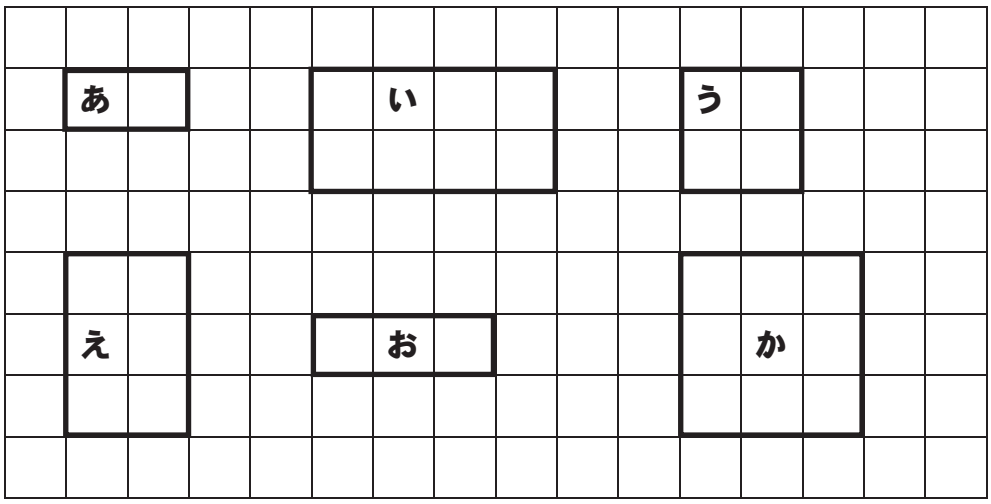

取り組んだ日　　月　　日

2年 10 (1)	はこの形	＿＿年 ＿＿組 名前

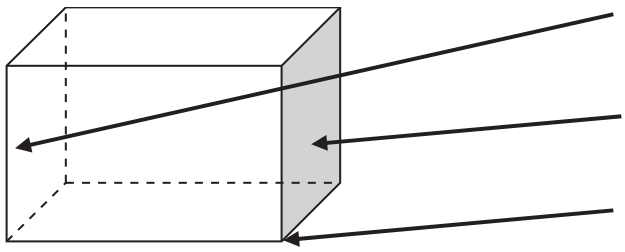

つぎのはこの矢じるしのぶ分の名前をかきましょう。

（　へん　）

（　めん　）

（　ちょうてん　）

組み立てるとはこになるものをえらびましょう。

（あ）

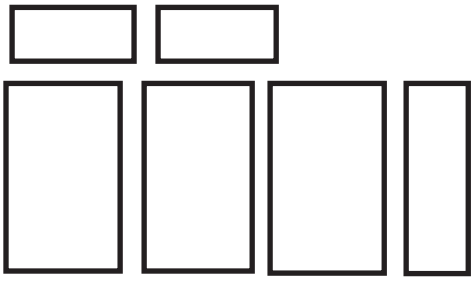

（い）

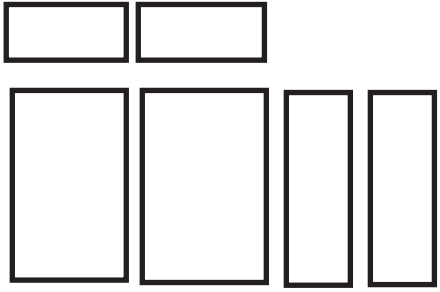

（う）

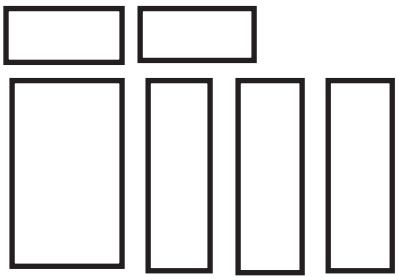

（え）

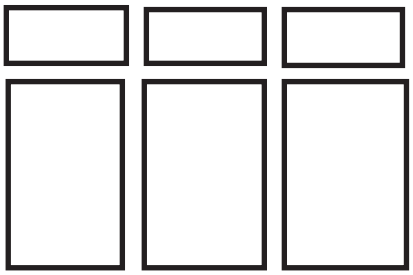

取り組んだ日　　月　　日

2年 10 (2)	はこの形	＿＿年　＿＿組 名前

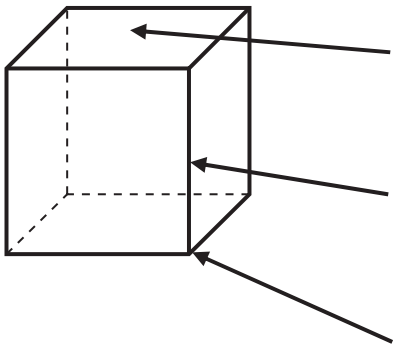

つぎのはこはさいころの形をしています。
（　　）に当てはまる言葉や数を書きましょう。

（　めん　）といい、
同じかたちのものは（　6　）まいある。

（　へん　）といい、
同じ長さのものは（　１２）本ある。

（　ちょうてん　）といい、（　8　）こある。

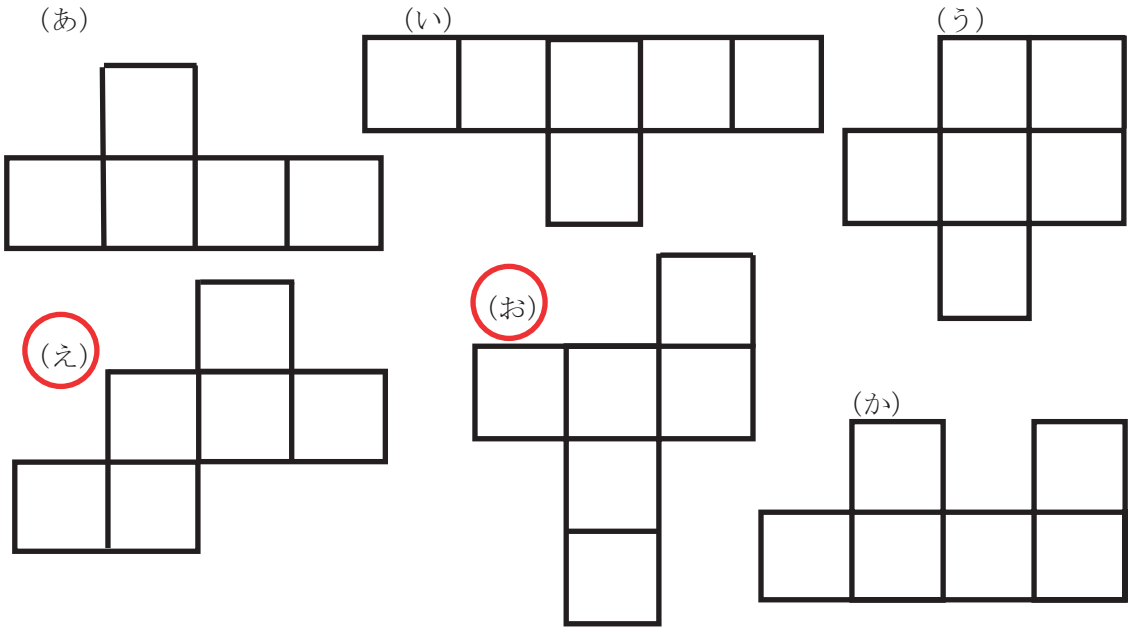

組み立ててはこになるものをすべてえらびましょう。

取り組んだ日　　月　　日

2年 10 (3)	はこの形	＿年 ＿組 名前

たりない面をたして、はこをかんせいさせましょう。

れい

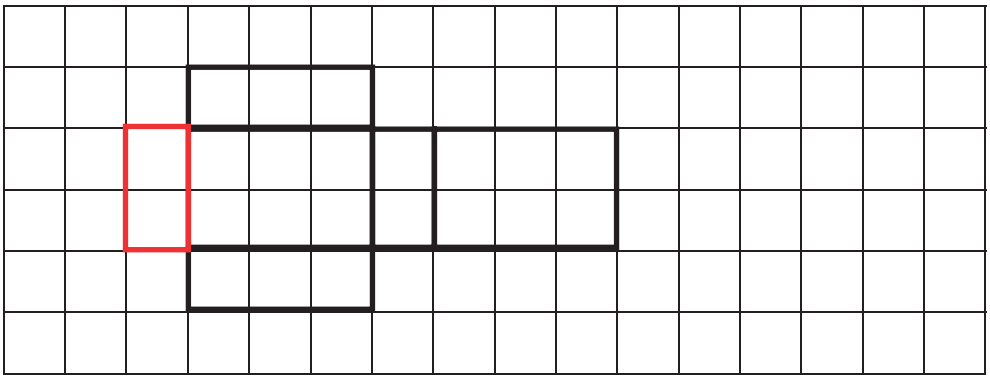

はこをかんせいさせるには、どの面がいくつひつようですか。

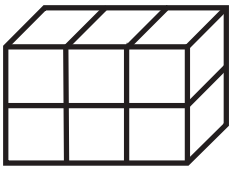

あ　が　２つ
え　が　２つ
お　が　２つ

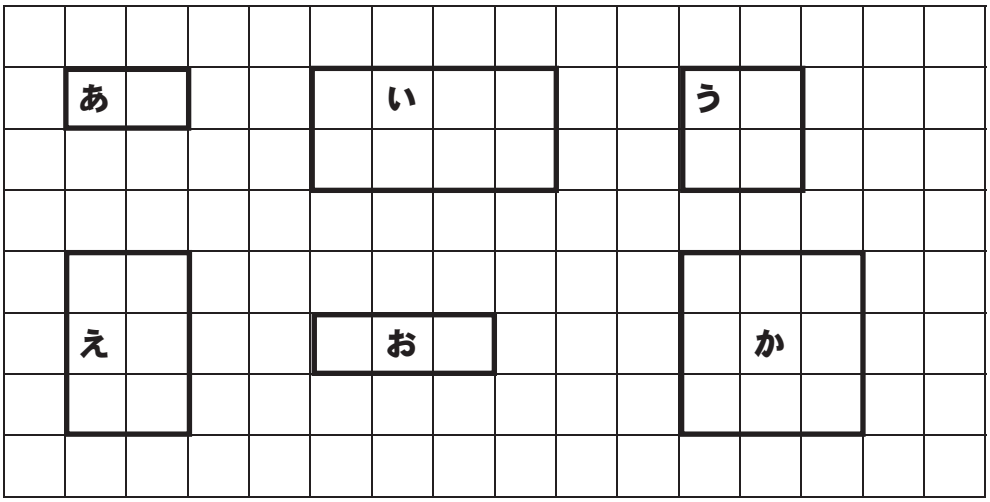